Создание электронного учебно-методического комплекса с использованием эффектов программы Power Point

ДИЗАЙН ПРОСТРАНСТВЕННОЙ СРЕДЫ
АРХИТЕКТУРНЫЙ ДИЗАЙН

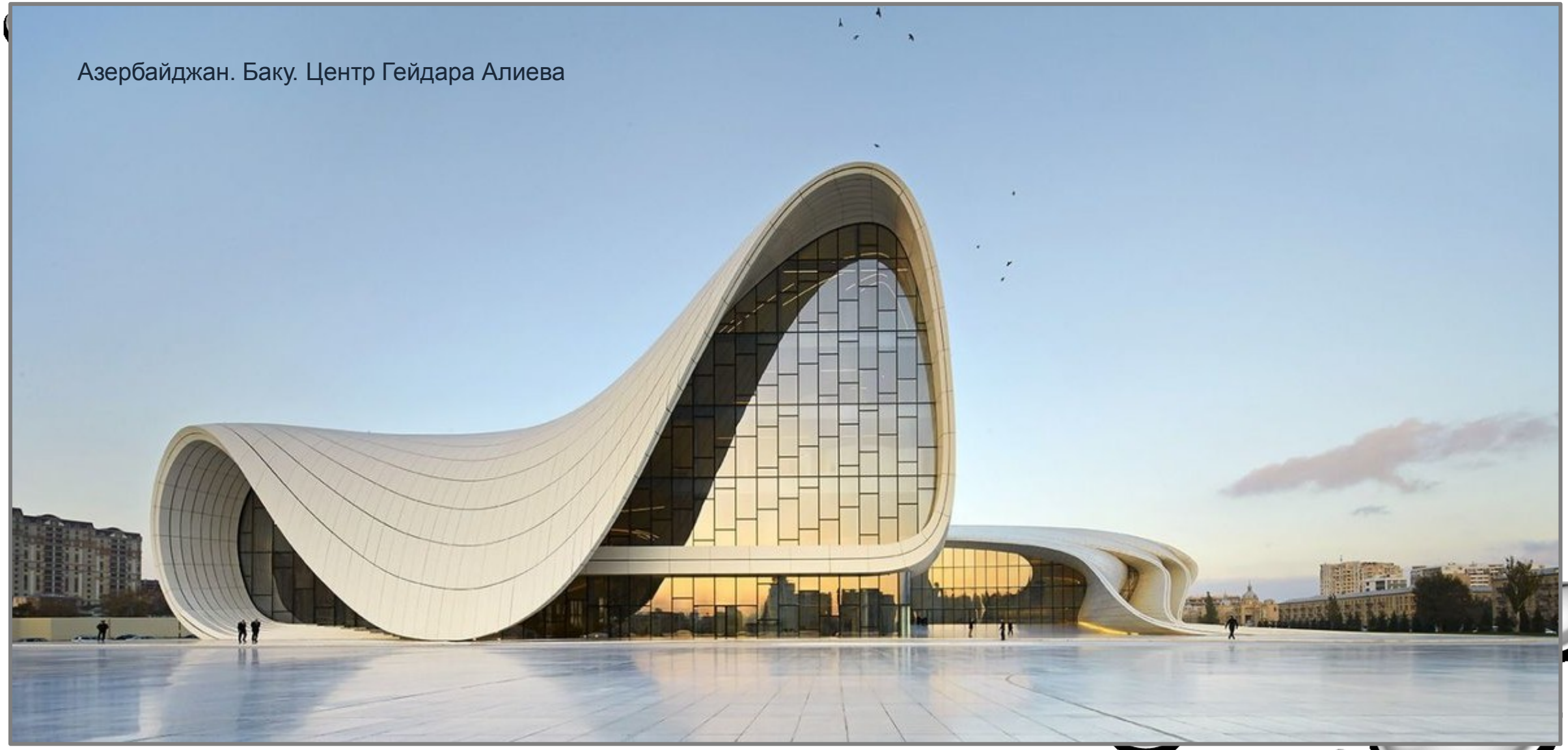
Азербайджан. Баку. Центр Гейдара Алиева

Фрагмент презентации по теме «Цветоведение»

ЦВЕТ
ОСНОВЫ ЦВЕТОВЕДЕНИЯ

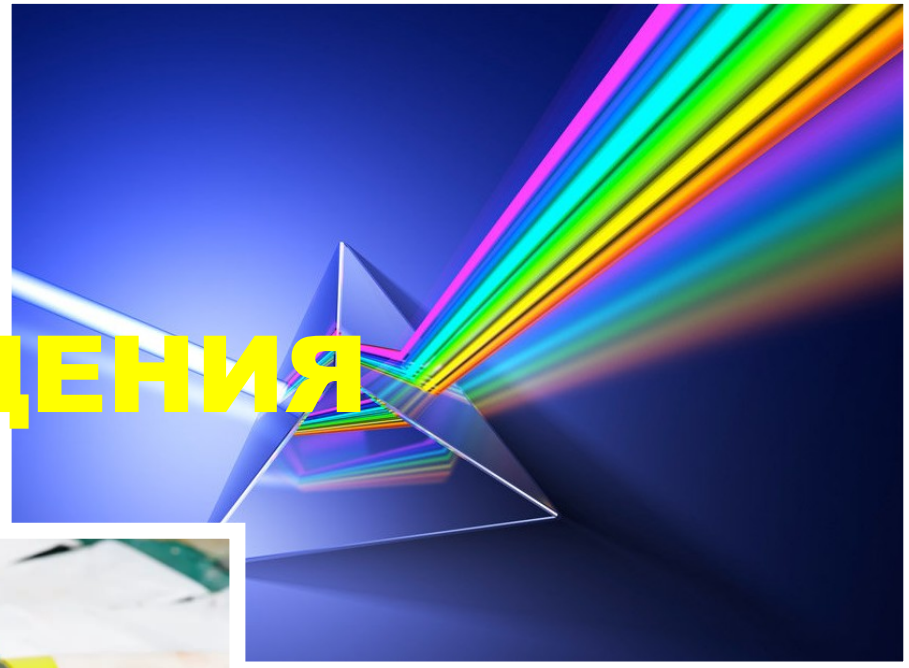

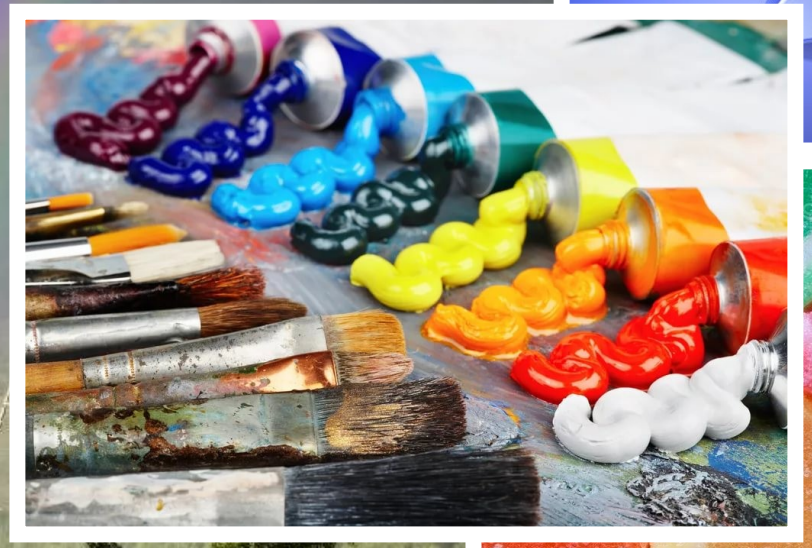

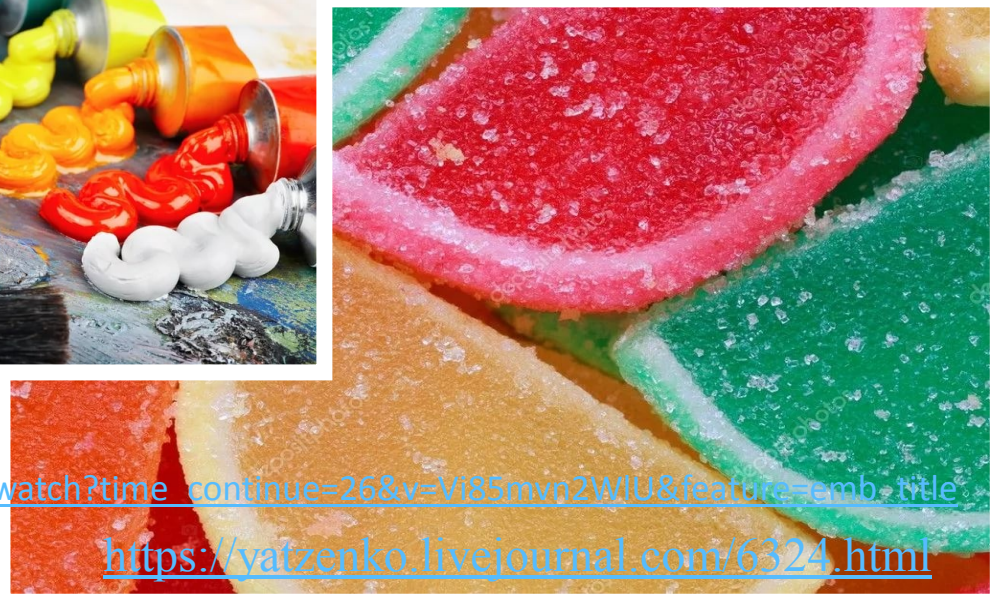

https://www.youtube.com/watch?time_continue=26&v=Vi85mvn2WIU&feature=emb_title

https://yatzenko.livejournal.com/6324.html

Фрагмент презентации виртуального путешествия «Узнай свой город»

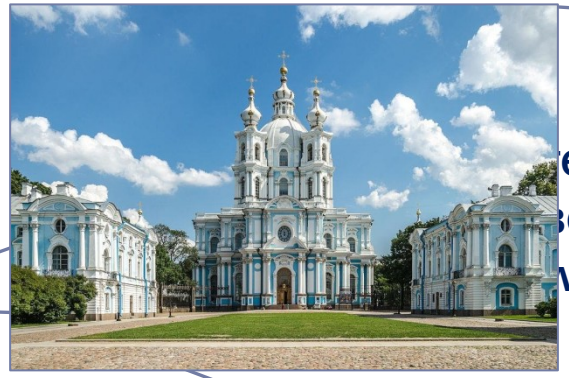

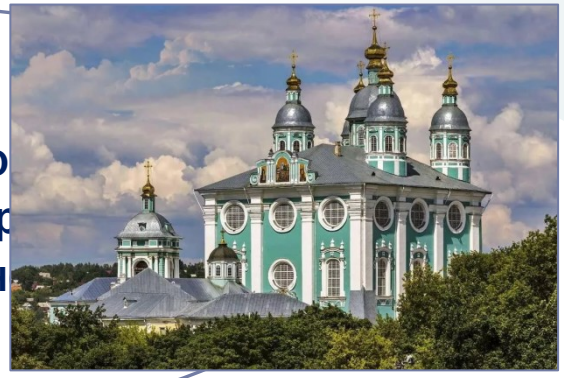

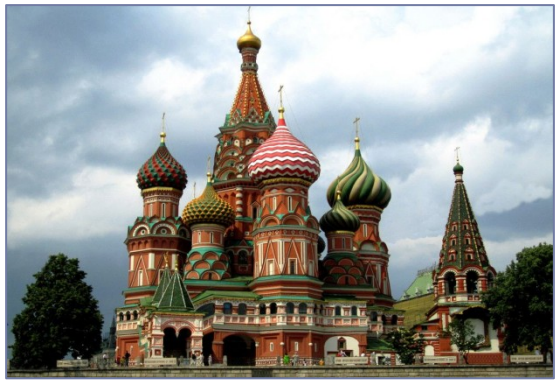

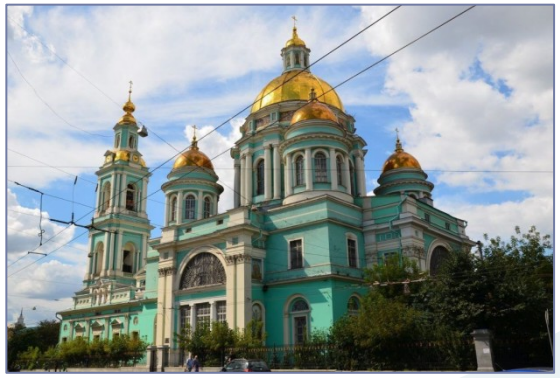

КЛАССИФИКАЦИЯ ТЕСТОВ

(ДИАГНОСТИЧЕСКИЙ ПОДХОД)

ВИДЫ ТЕСТОВ **ПО СОДЕРЖАНИЮ** ДИАГНОСТИРУЕМОГО:

- ✓ **ЛИЧНОСТНЫЕ ТЕСТЫ**
- ✓ **ТЕСТЫ СПОСОБНОСТЕЙ**
- ✓ **ТЕСТЫ ДОСТИЖЕНИЙ**
- ✓ **ТЕСТЫ КРЕАТИВНОСТИ**

ВИДЫ ТЕСТОВ **ПО ФОРМЕ** ПРЕДЪЯВЛЕНИЯ ЗАДАНИЙ:

- ✓ **ПРОЕКТИВНЫЕ (РИСУНОЧНЫЕ) ТЕСТЫ**
- ✓ **ТЕСТЫ-ОПРОСНИКИ**
- ✓ **ТЕСТЫ-ЗАДАНИЯ**

Фрагмент проективного (рисуночного) теста

Какое изображение является зеркальным отражением оригинала?

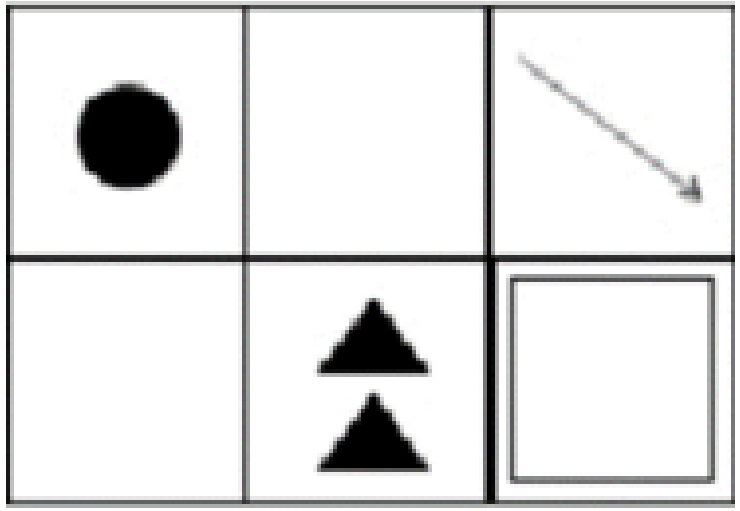

1

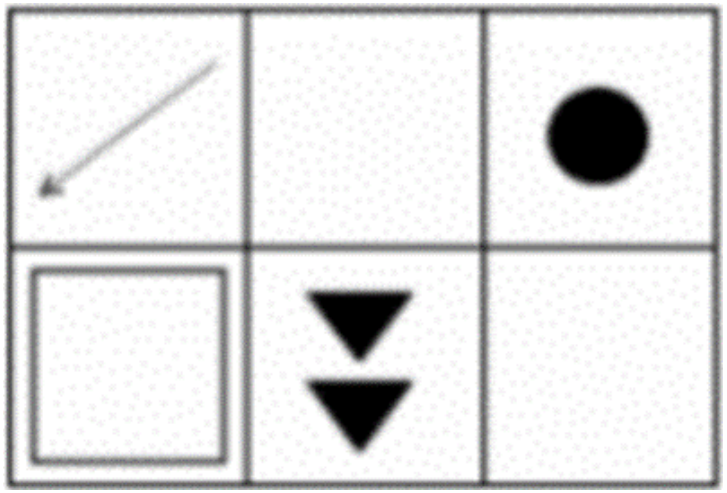

2

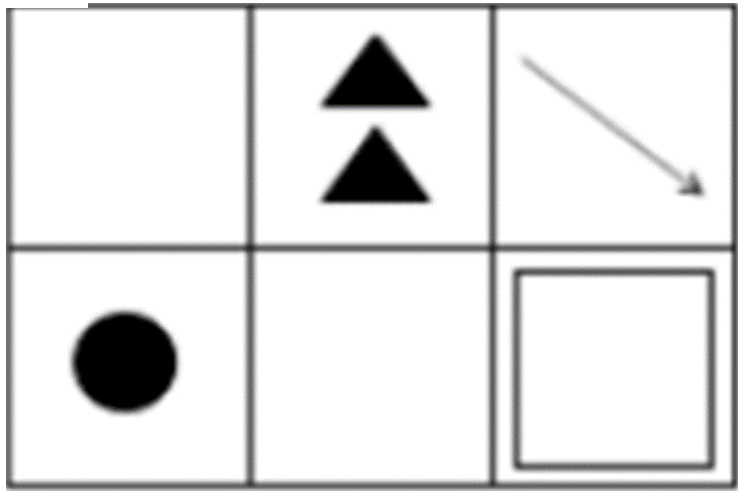

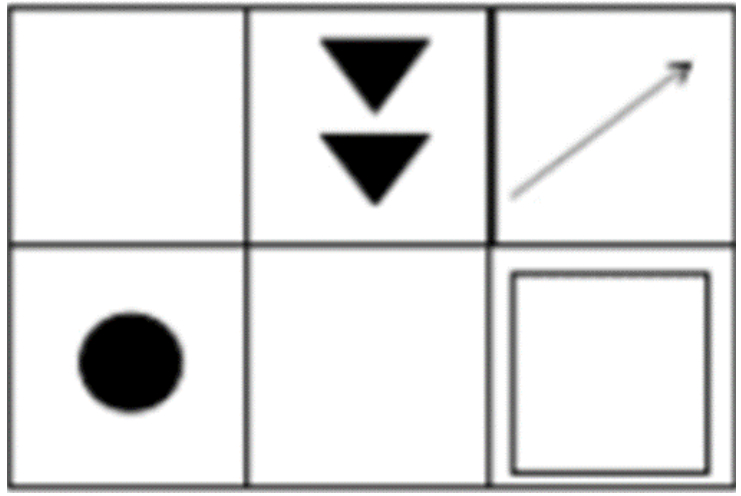

3

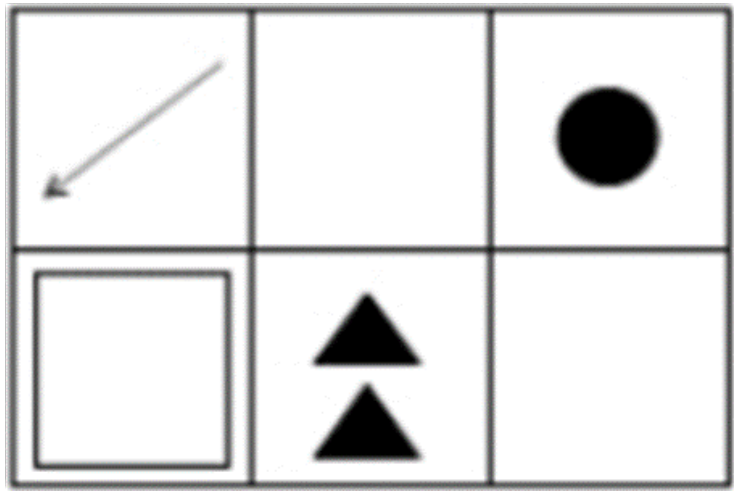

4

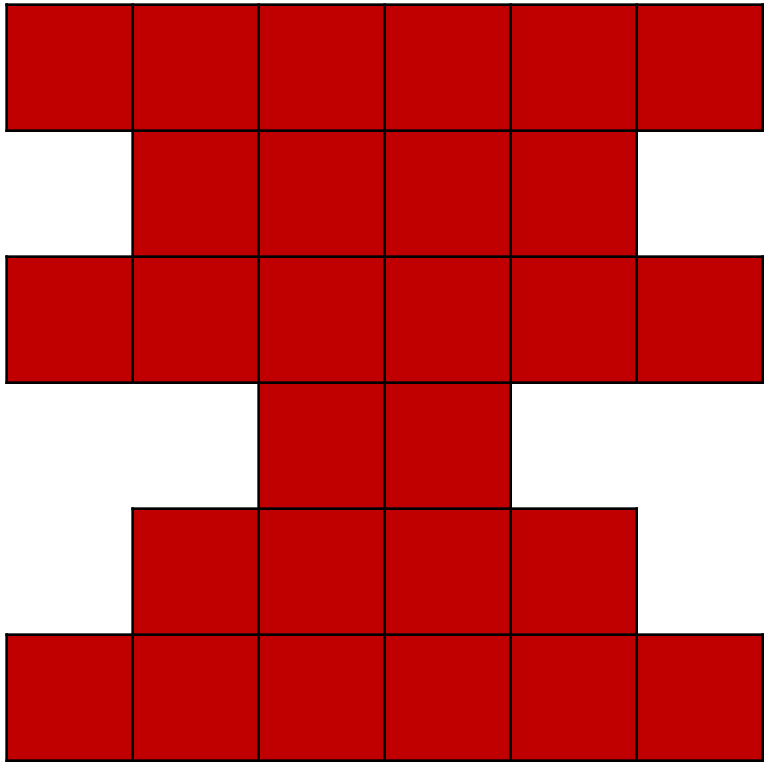

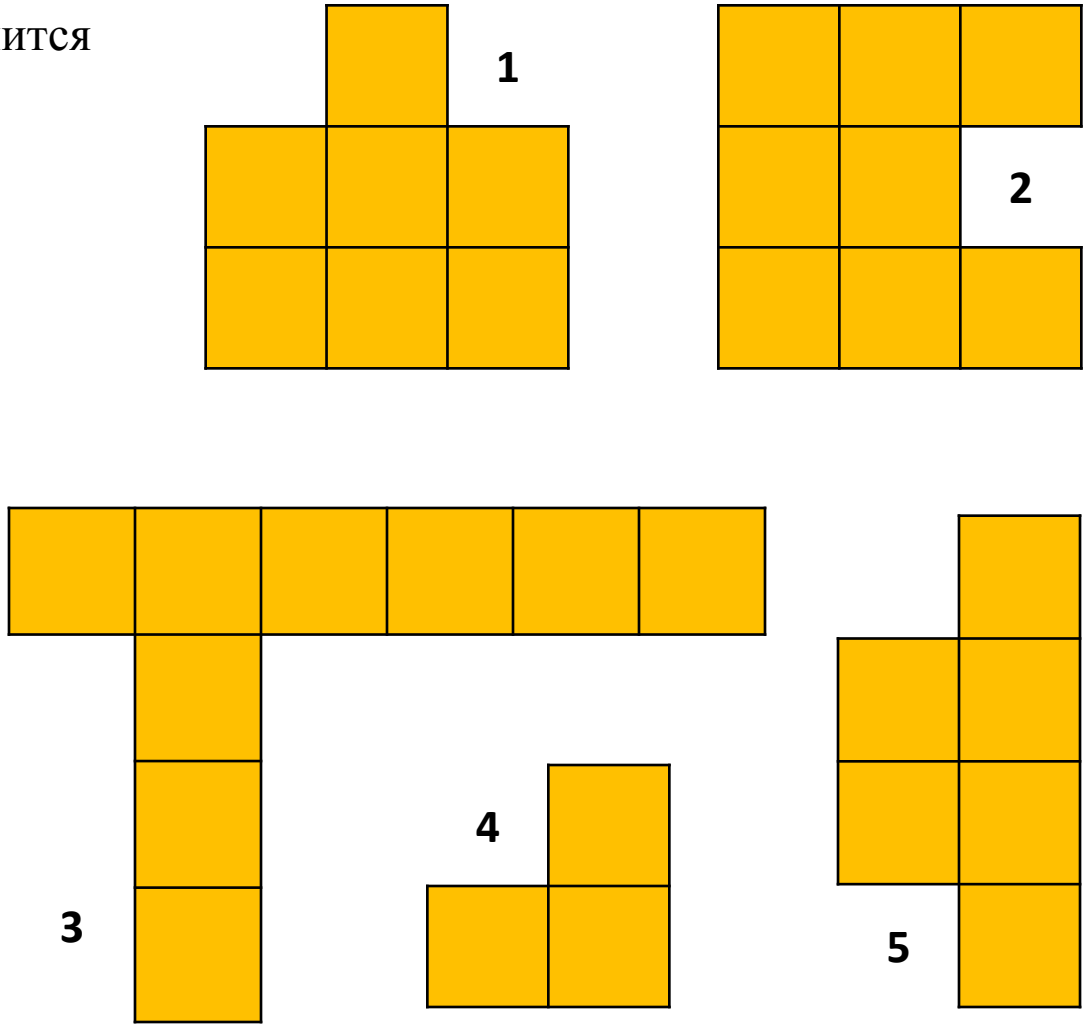

Закройщику нужно вырезать четыре лоскута (справа) из остатков ткани (слева). Какой лоскут вырезать не получится

Слева изображен один и тот же кубик, повернутый по-разному. Расположи изображения фруктов (сверху вниз) таким образом, чтобы получить развертку именно этого кубика

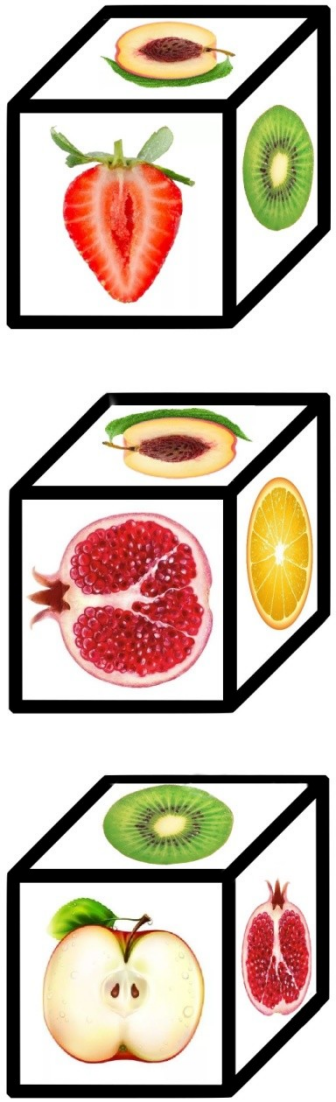

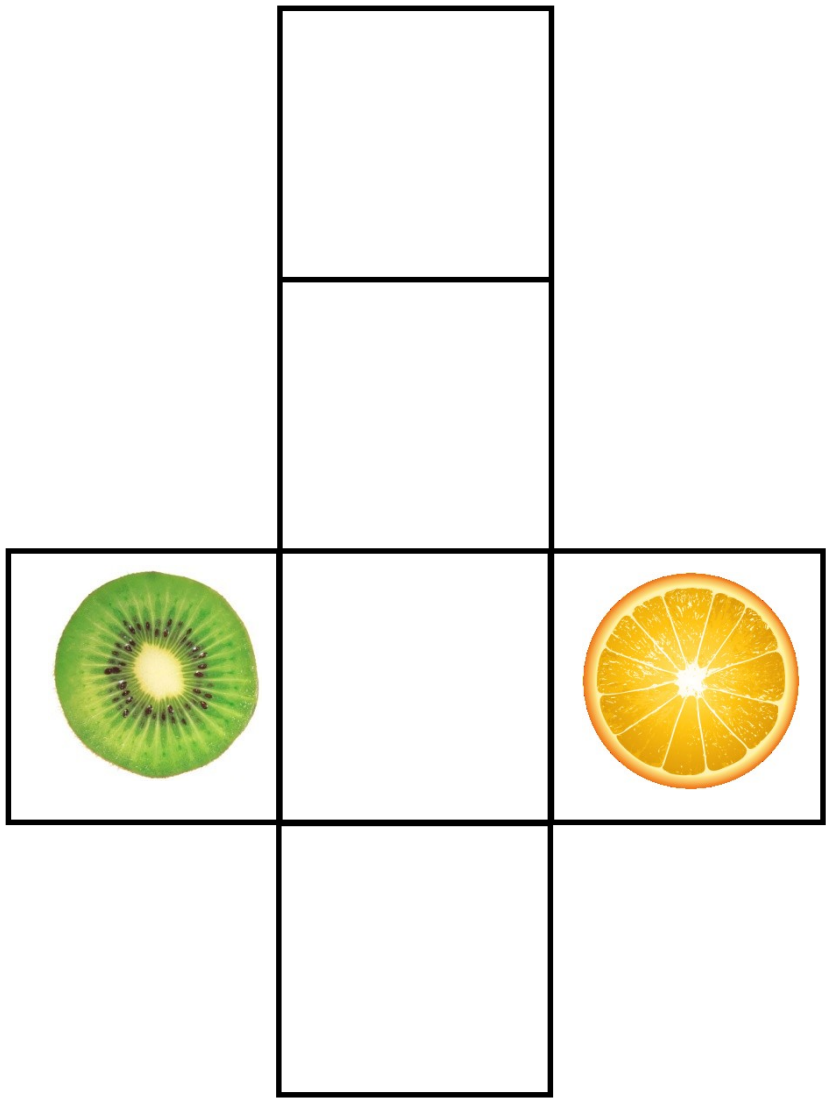

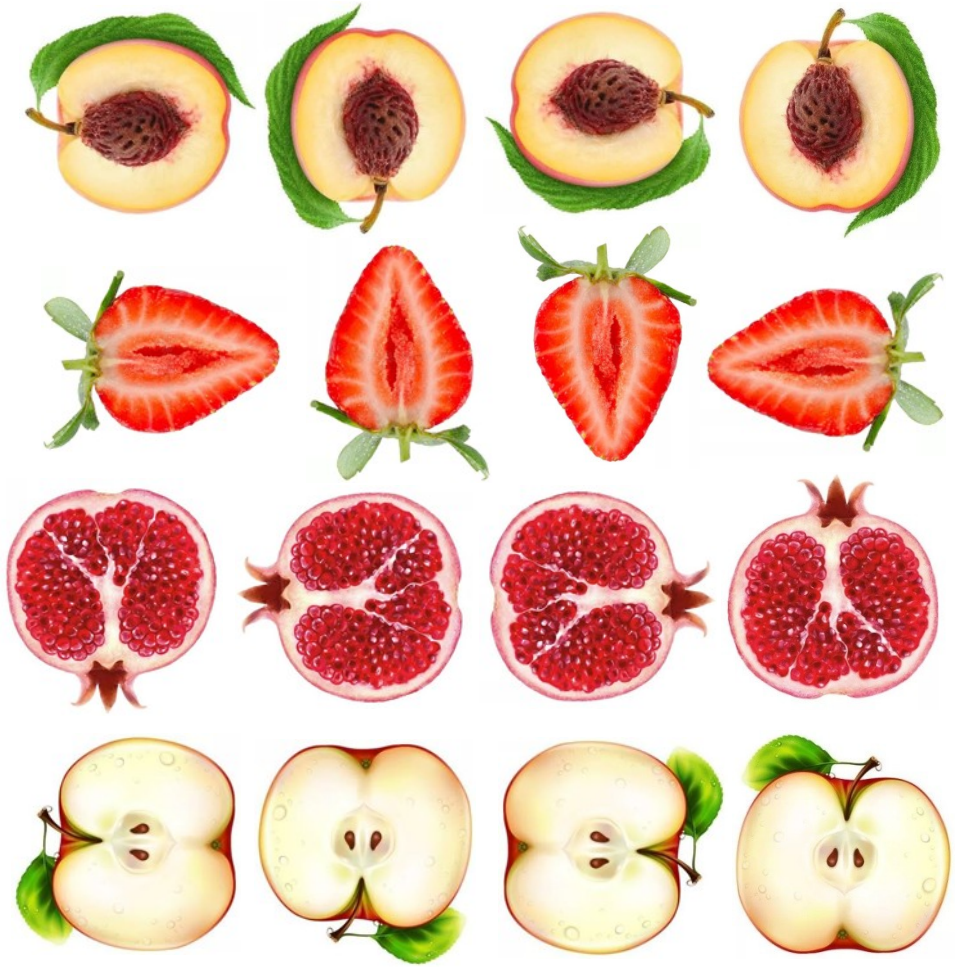

Слева изображен скворечник. Из набора деталей справа выбери нужные и построй развертку

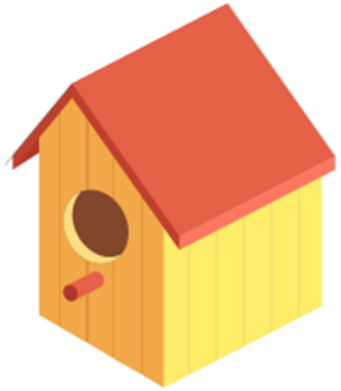

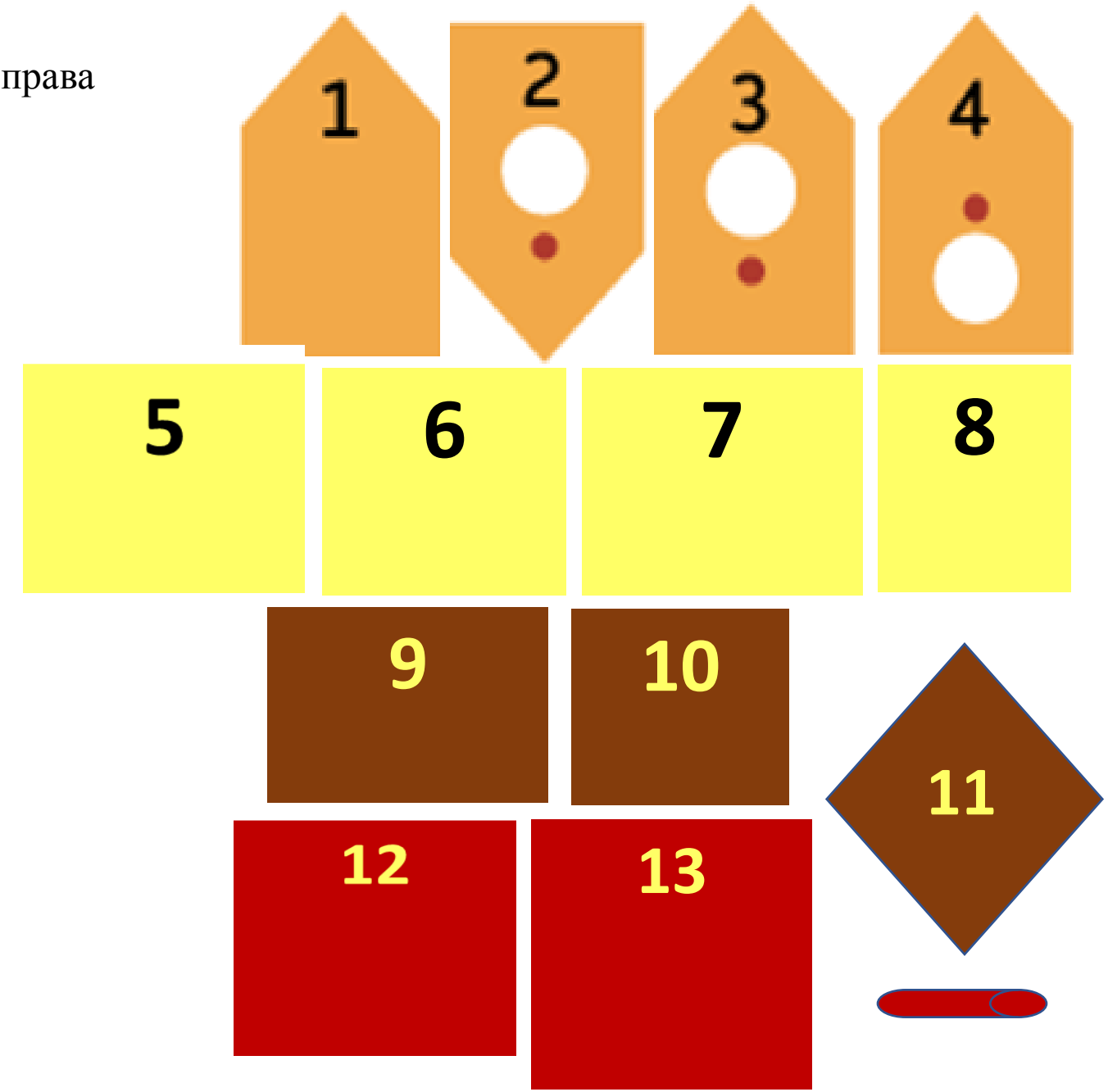

1.

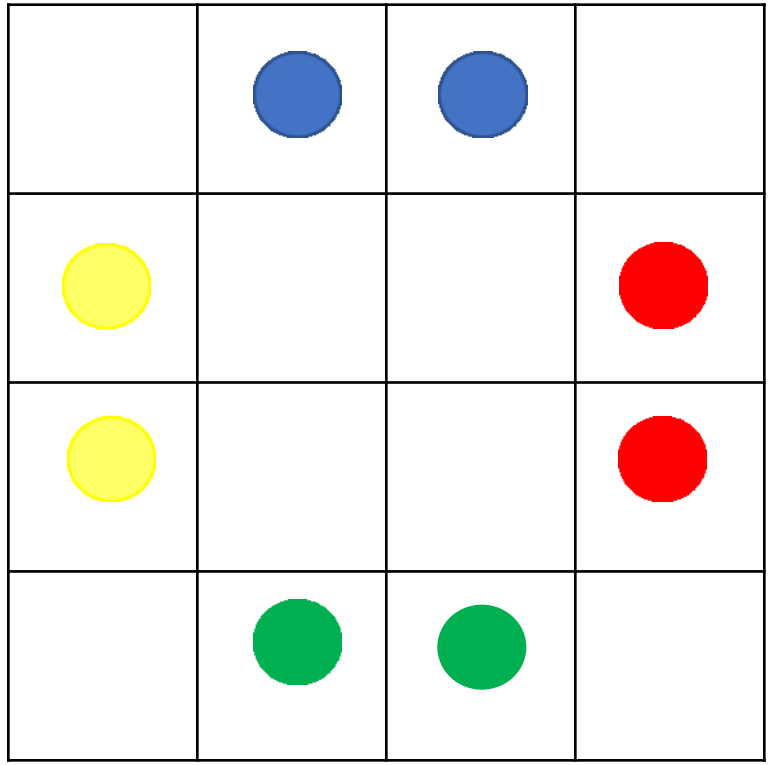

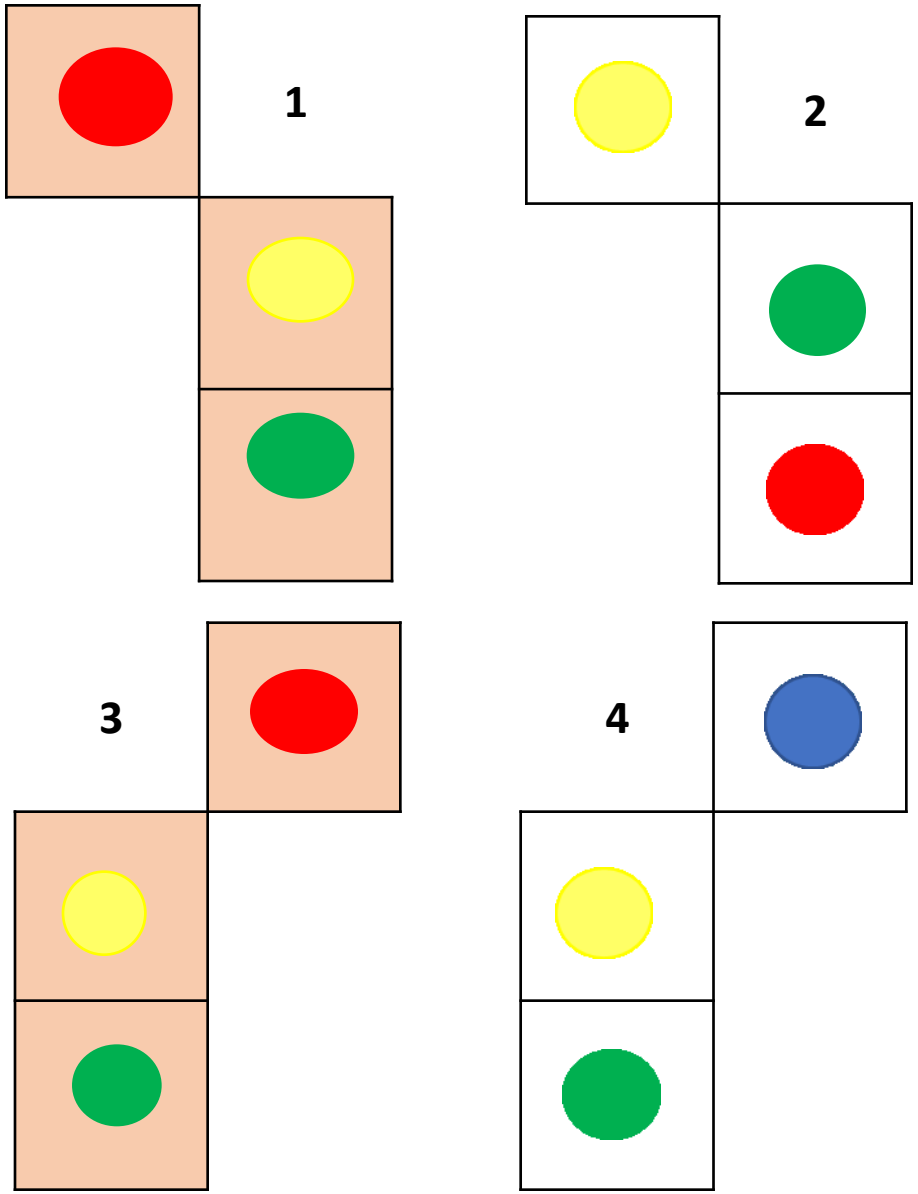

Какое расположение фишек можно получить, если переставить одну фишку на любую свободную клетку?